نام و نام خانوادگی: ..... تاریخ: .....

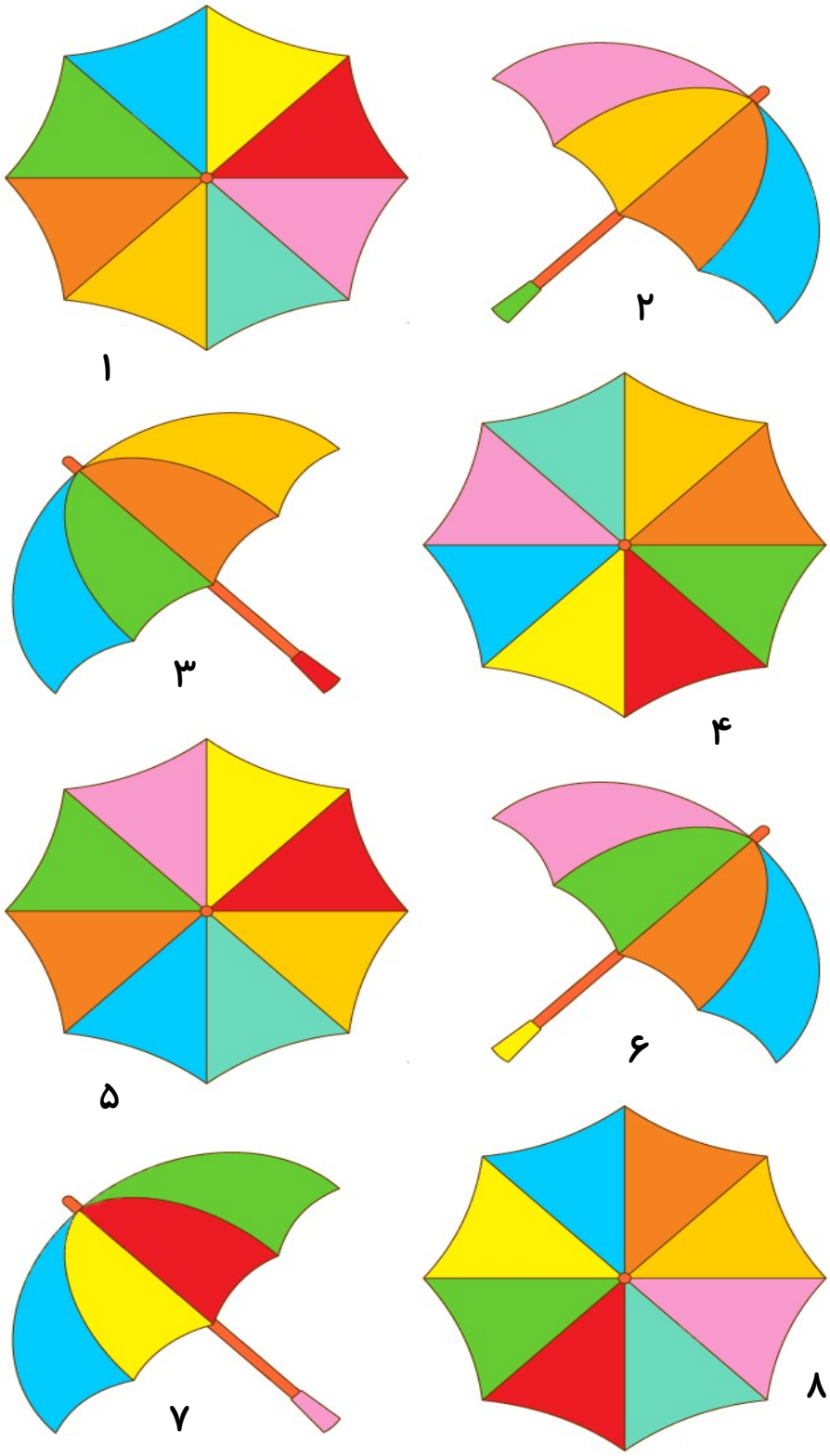

اگر چتر ها را از بالا نگاه کنیم چه شکلی هستند؟

تنظیم کننده: صبا رشیدی

منبع: www.supercoloring.com

نام و نام خانوادگی: ..... تاریخ: .....

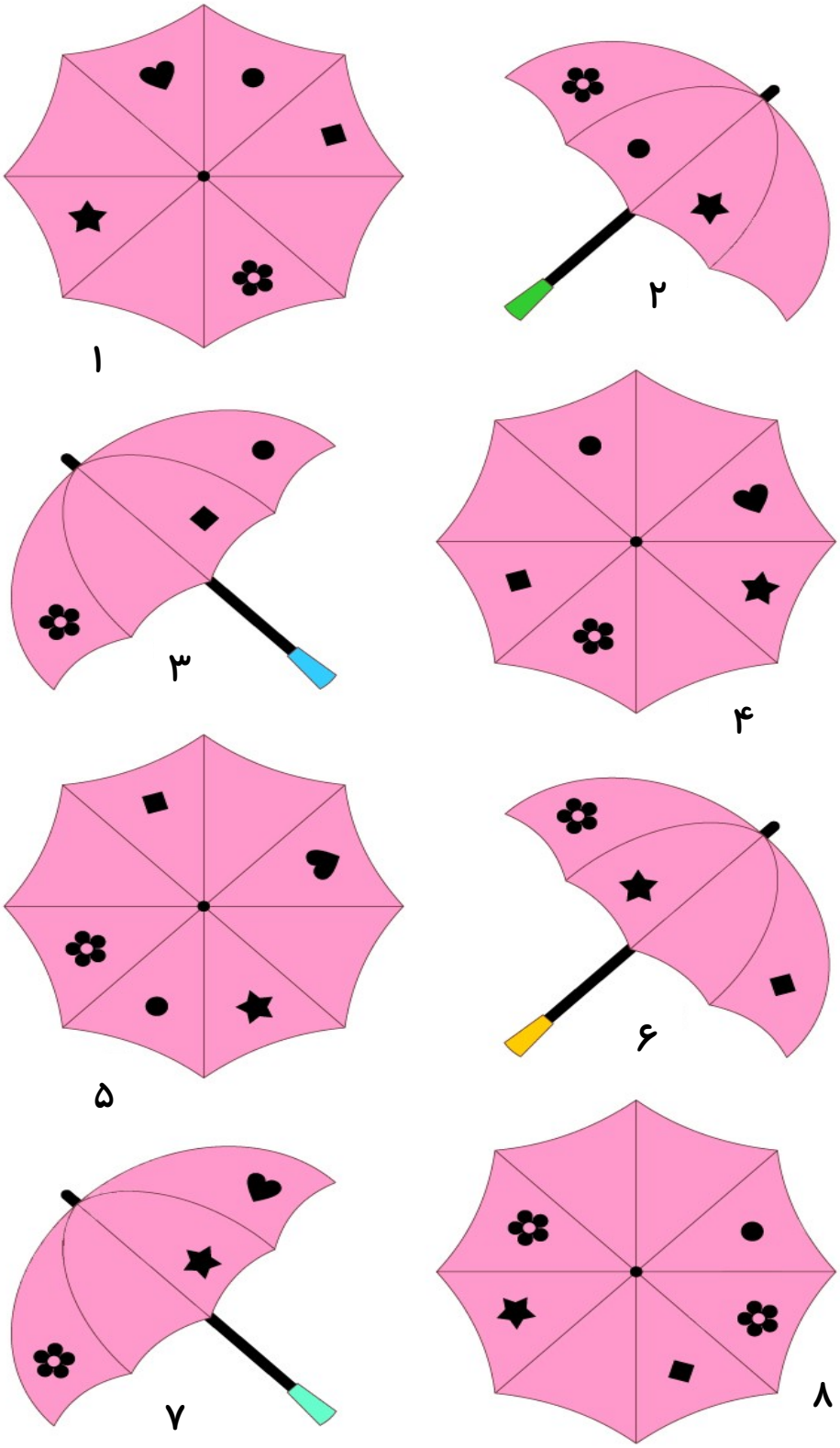

اگر چتر ها را از بالا نگاه کنیم چه شکلی هستند؟

تنظیم کننده: صبا رشیدی

منبع: www.supercoloring.com

نام و نام خانوادگی: ..... تاریخ: .....

اگر چتر ها را از بالا نگاه کنیم چه شکلی هستند؟

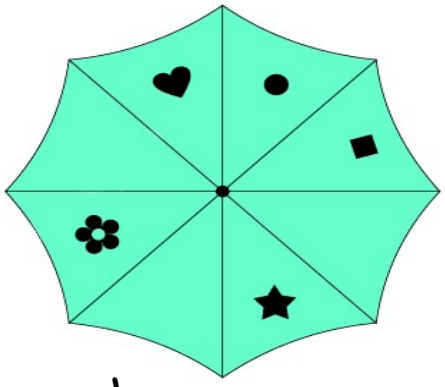

۱

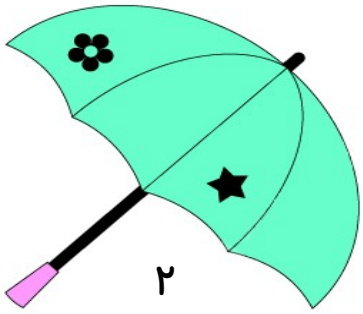

۲

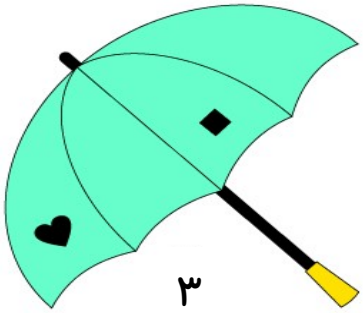

۳

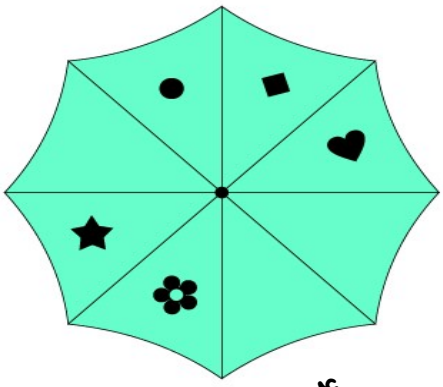

۴

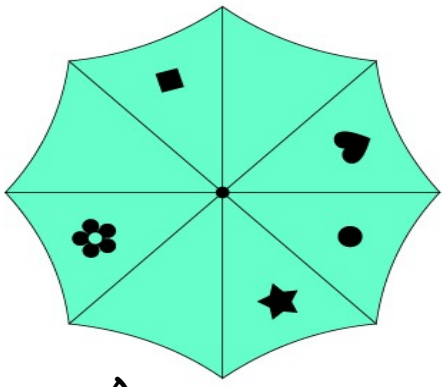

۵

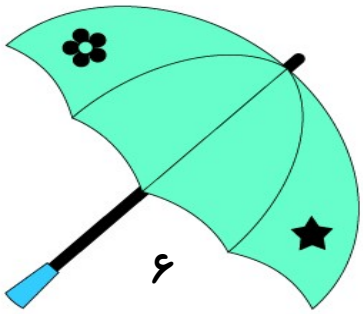

۶

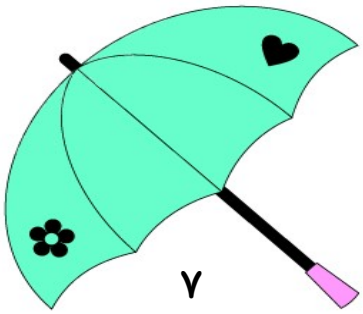

۷

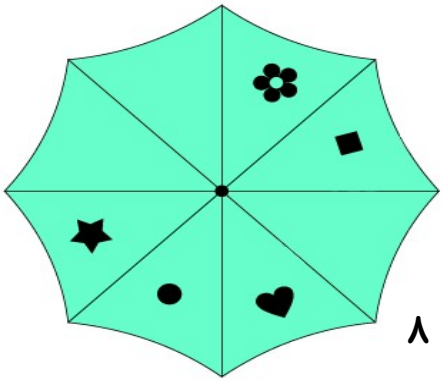

۸

تنظیم کننده: صبا رشیدی

منبع: www.supercoloring.com

نام و نام خانوادگی: ..... تاریخ: .....

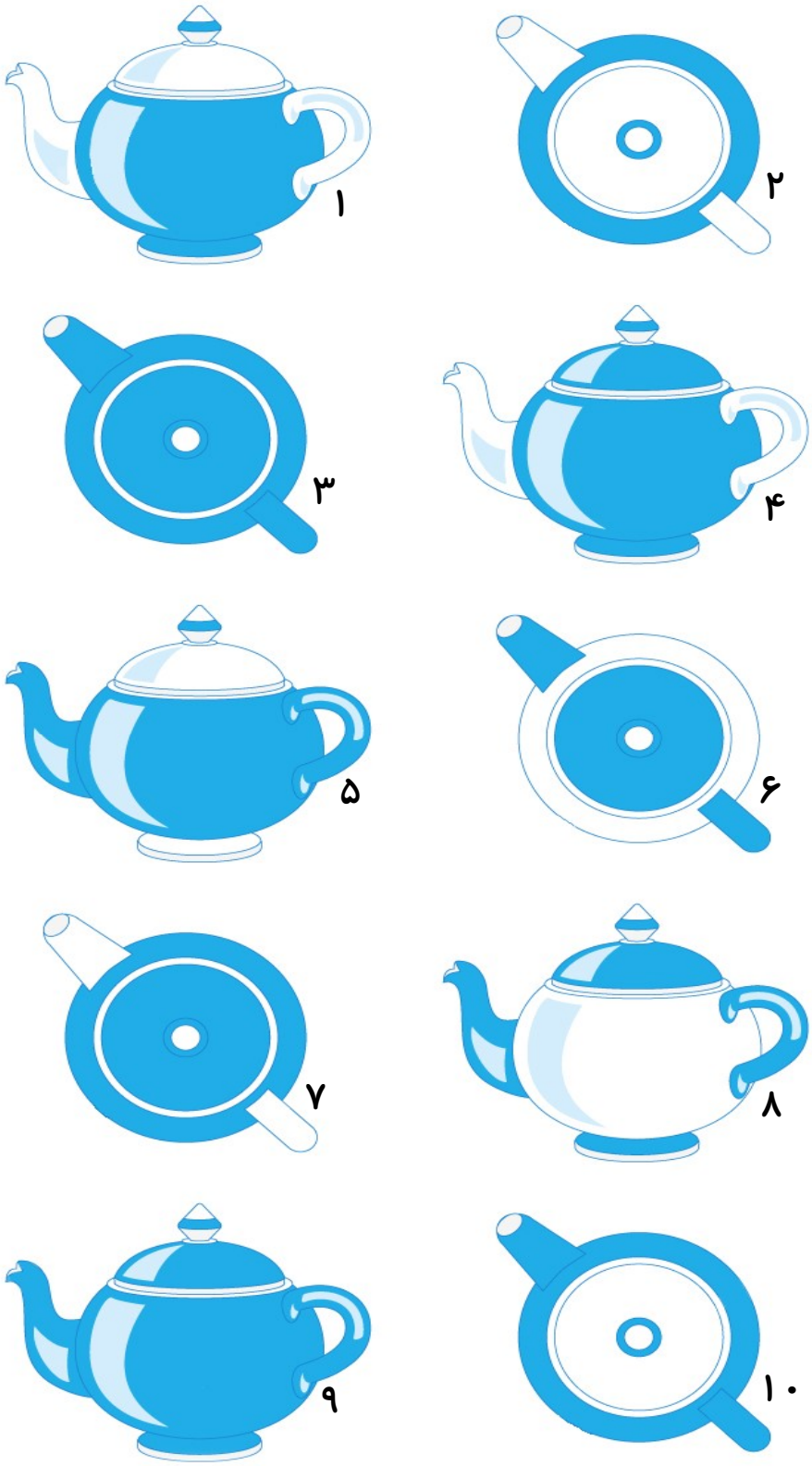

نمای بالای هر قوری را با یک خط به آن قوری وصل کن.

تنظیم کننده: صبا رشیدی

منبع: www.supercoloring.com

نام و نام خانوادگی: ..... تاریخ: .....

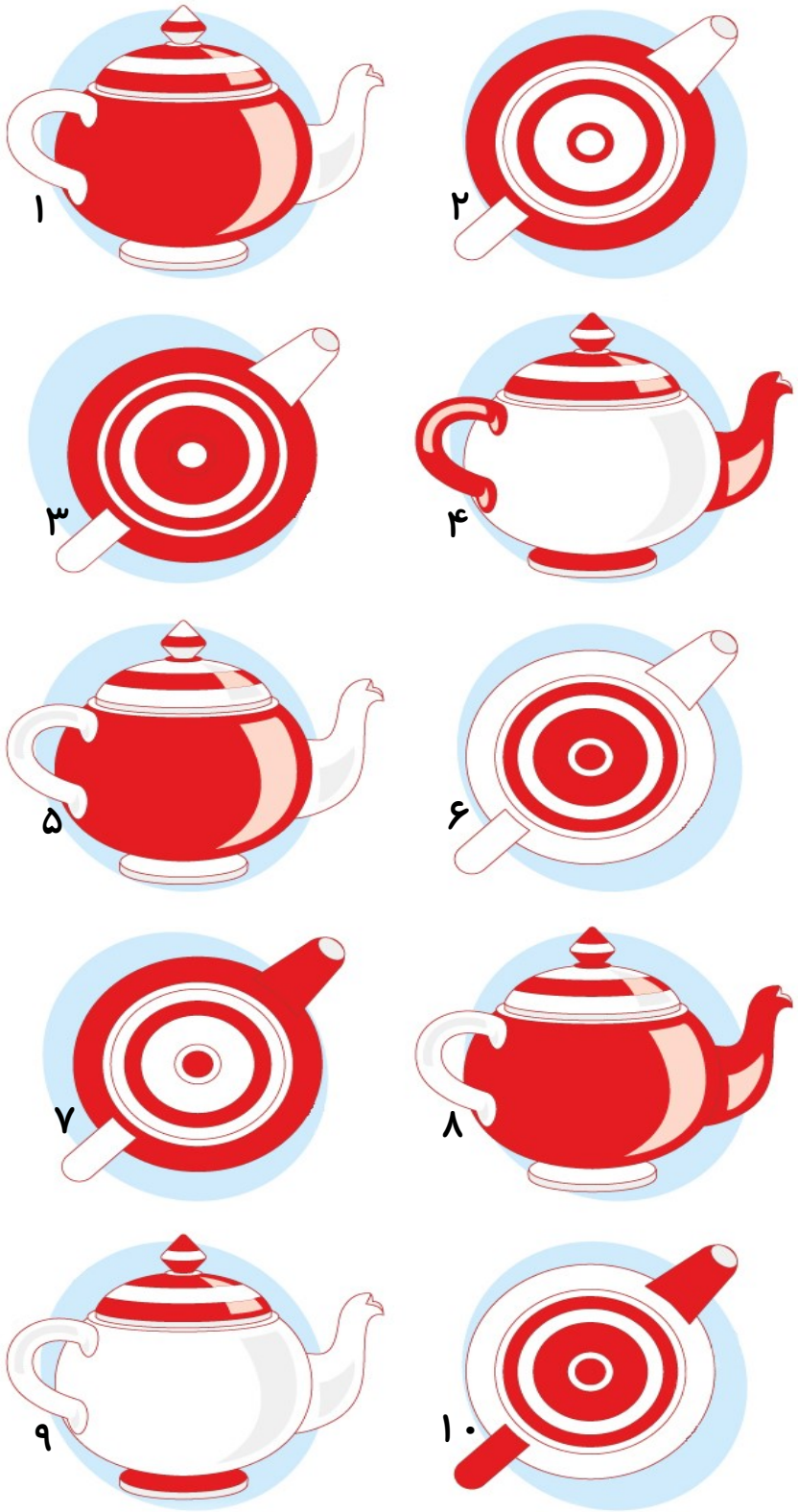

نمای بالایی هر کدام از قطعه‌ها را بیابید.

تنظیم کننده: صبا رشیدی

منبع: www.supercoloring.com

نام و نام خانوادگی: ..... تاریخ: .....

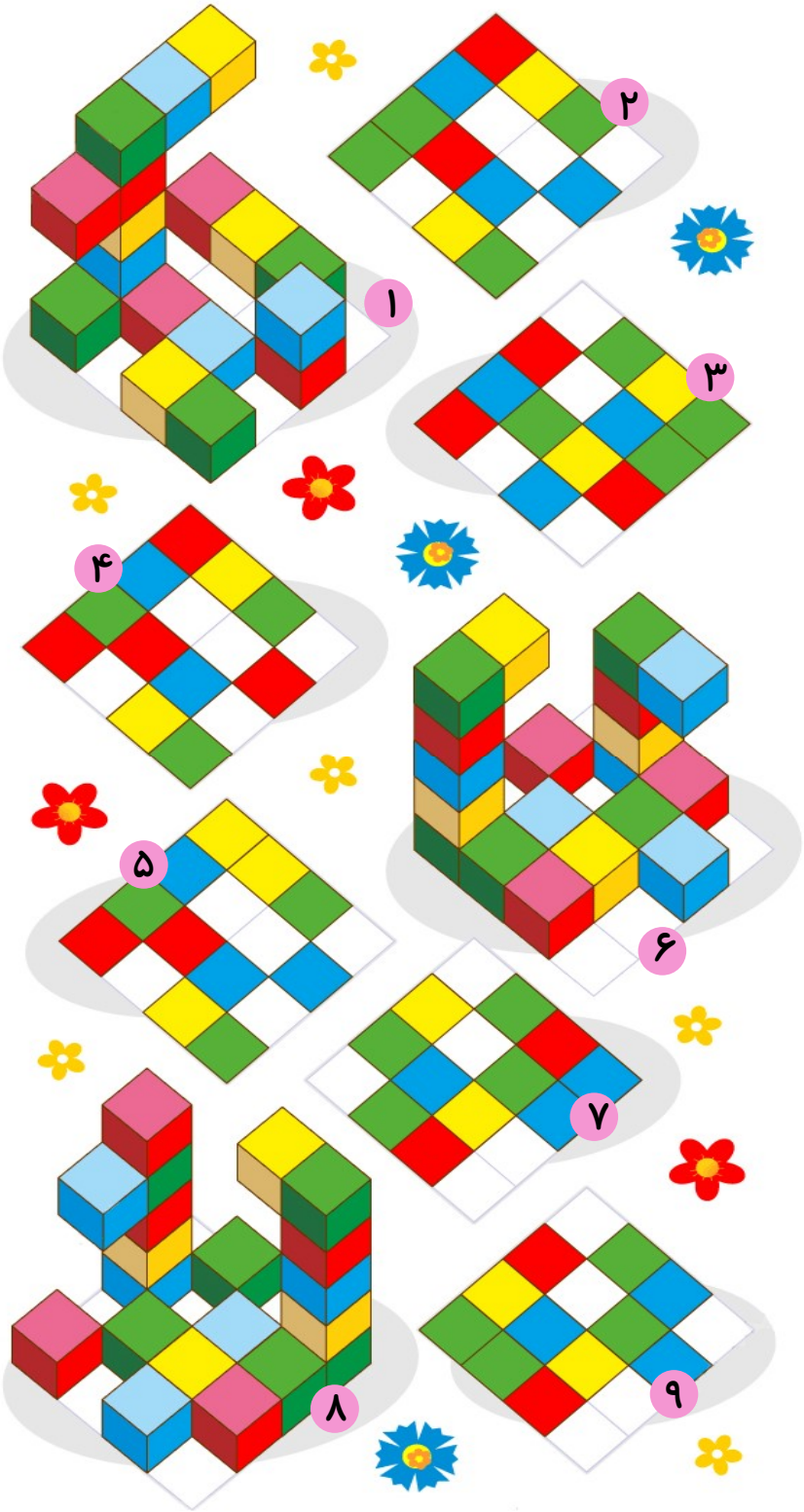

نمای بالایی اشکال سه بعدی زیر را بیابید.

تنظیم کننده: صبا رشیدی

منبع: www.supercoloring.com

نام و نام خانوادگی: ..... تاریخ: .....

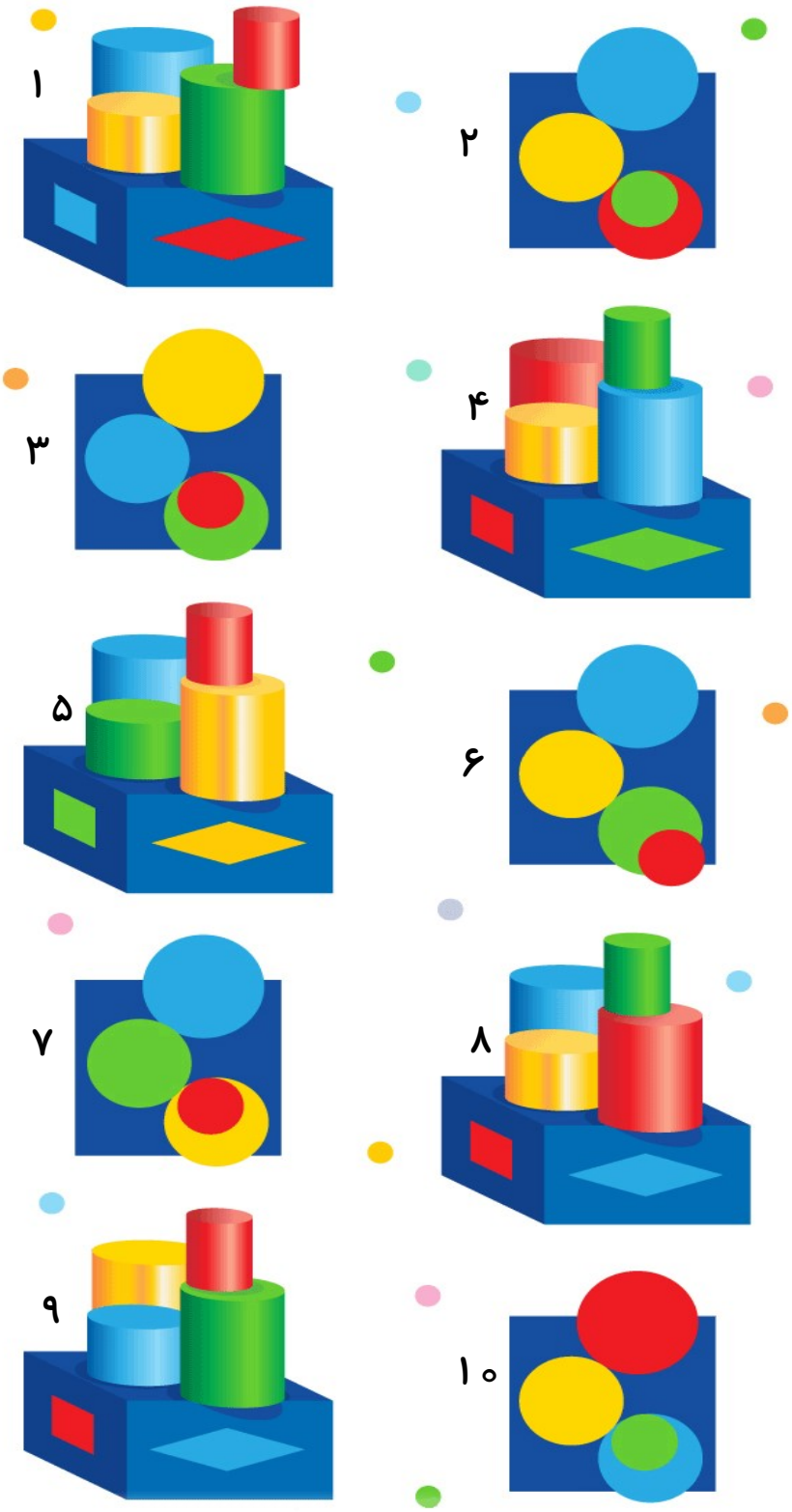

نمای بالایی هرکدام از سازه‌ها را بیابید.

تنظیم کننده: صبا رشیدی

منبع: www.supercoloring.com

نام و نام خانوادگی: ..... تاریخ: .....

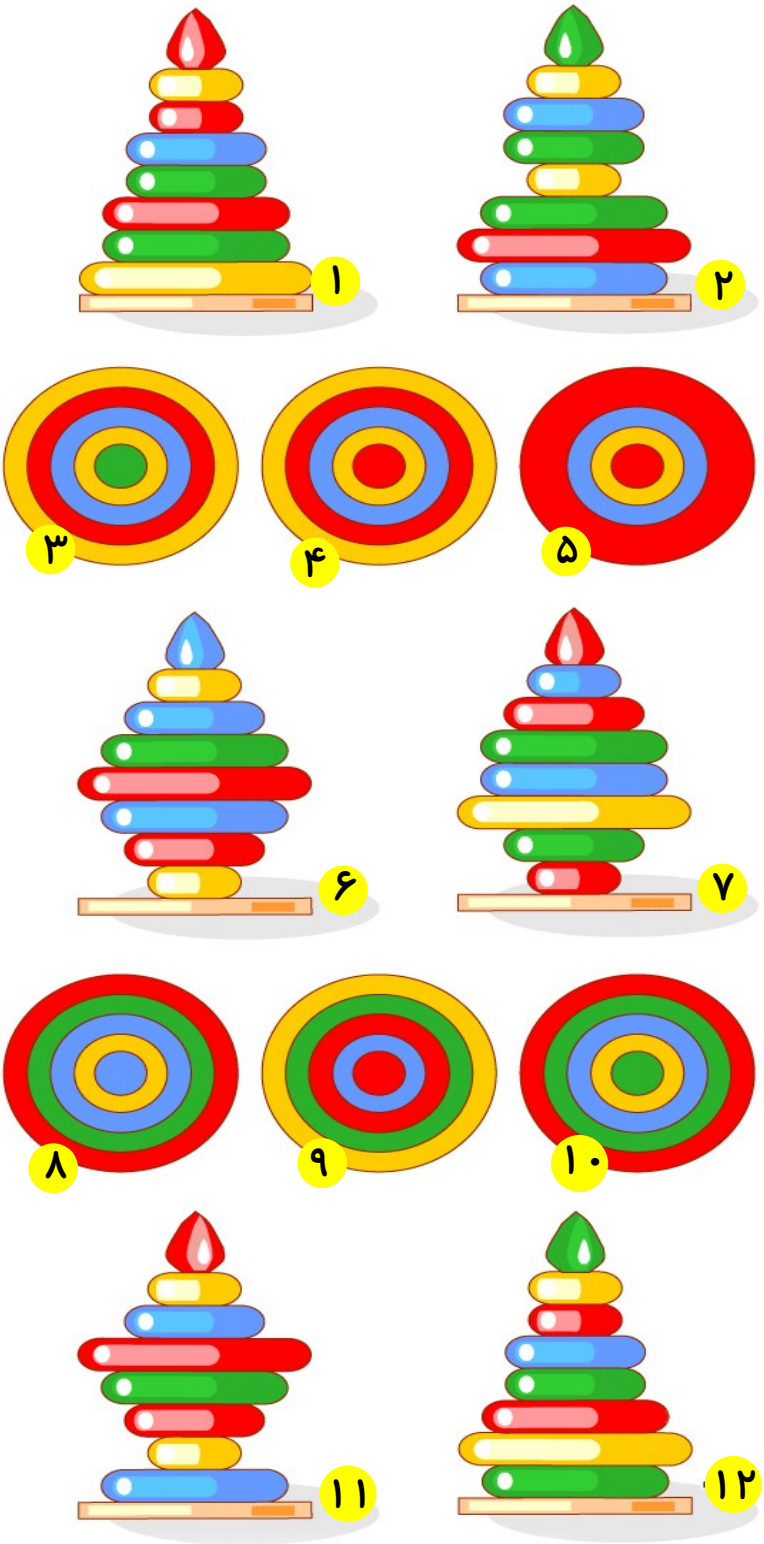

نمای بالای هر کدام را با یک خط به آن وصل کن.

تنظیم کننده: صبا رشیدی

منبع: www.supercoloring.com

نام و نام خانوادگی: ..... تاریخ: .....

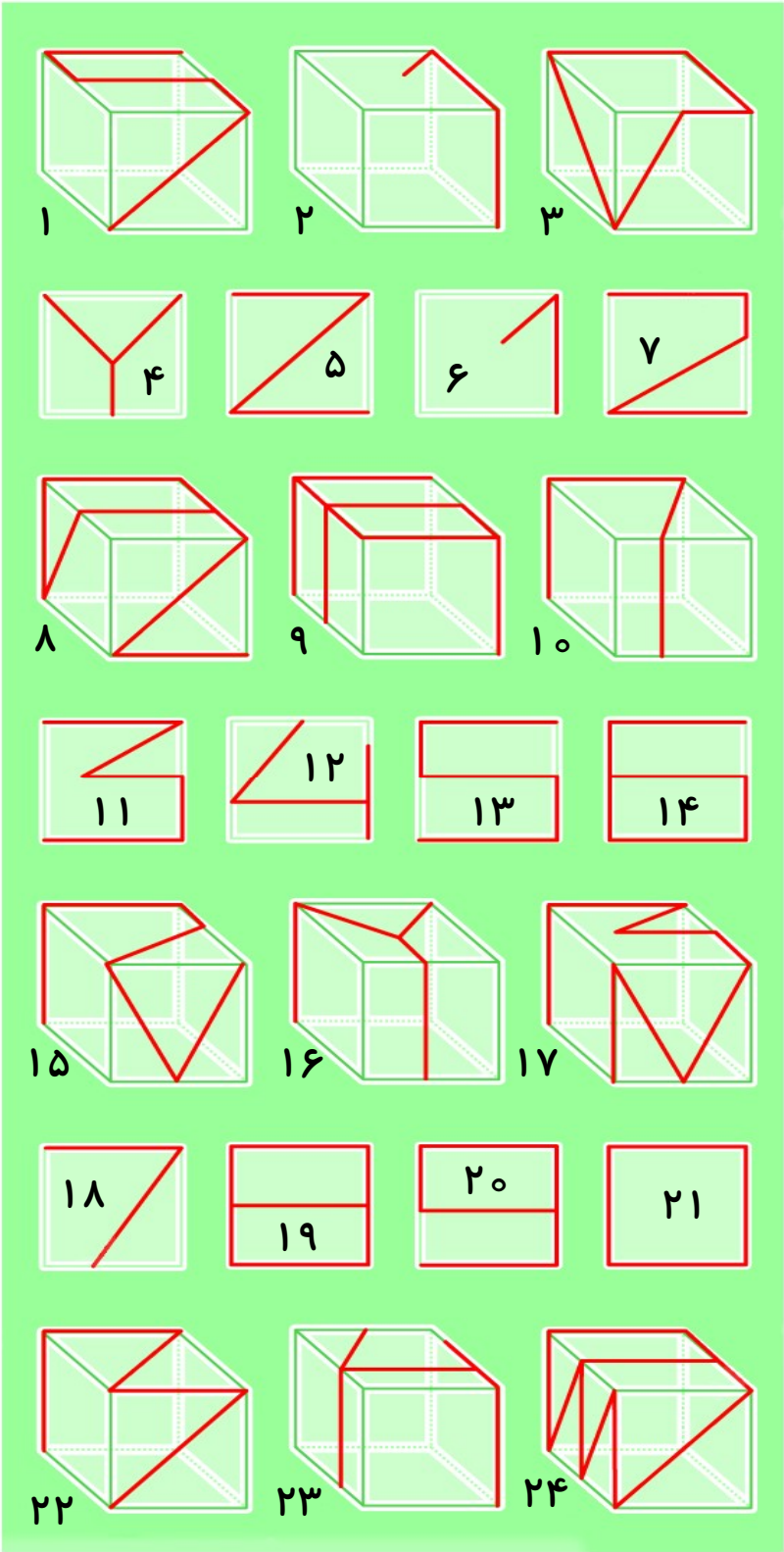

نمای بالایی هر کدام از سازه‌ها را بیابید.