
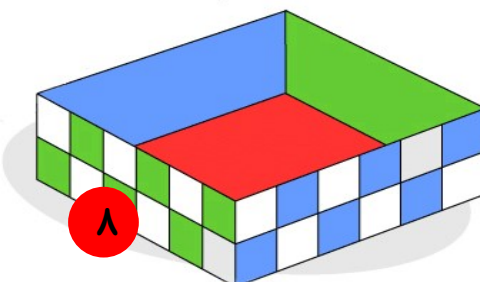
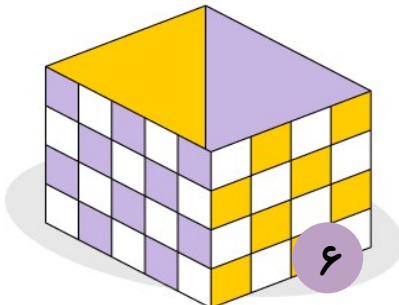
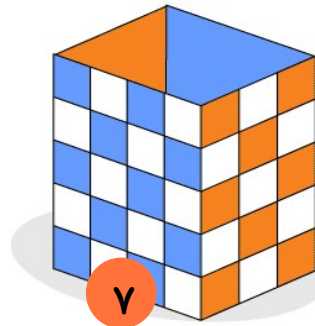
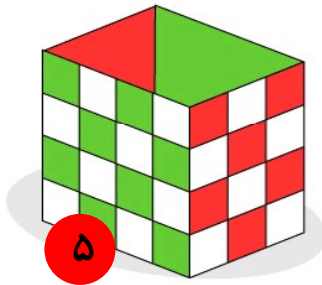
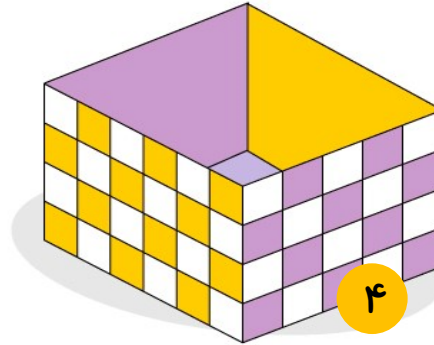


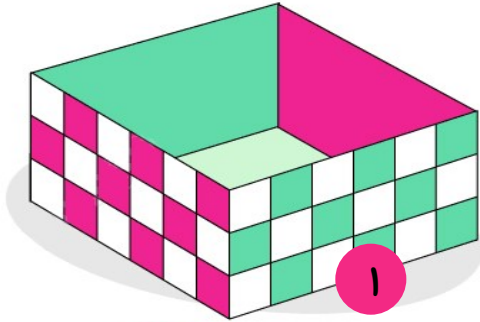


تاریخ: .....

نام و نام خانوادگی: .....

کدام جعبه گنجایش بیشتری دارد؟



تاریخ: .....

نام و نام خانوادگی: .....

همه‌ی مکعب‌های رنگی جرم یکسانی دارند، سنگین‌ترین سازه کدام است؟

